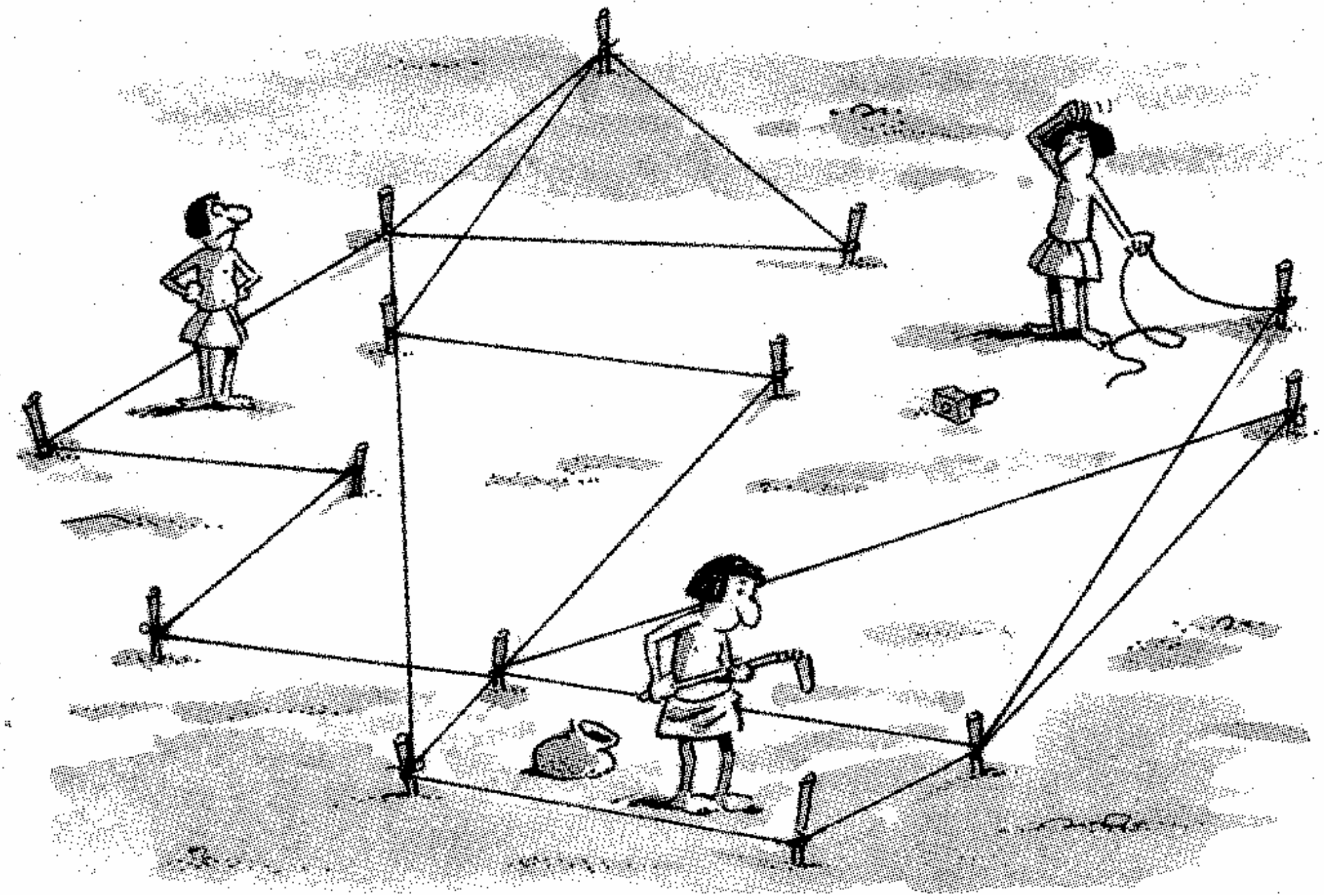

Tenditori di funi o Arpedonapti

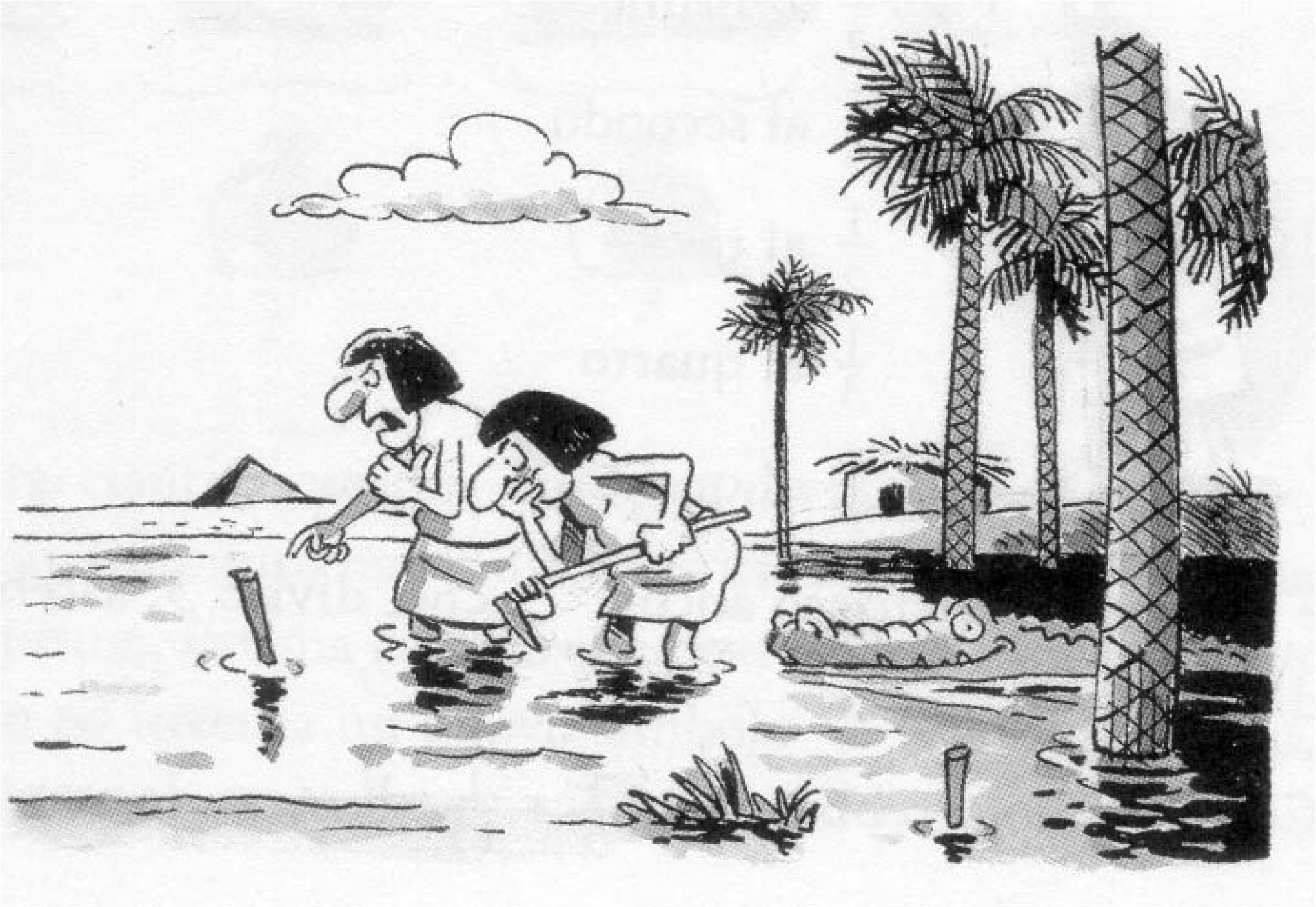

Contadini Egizi

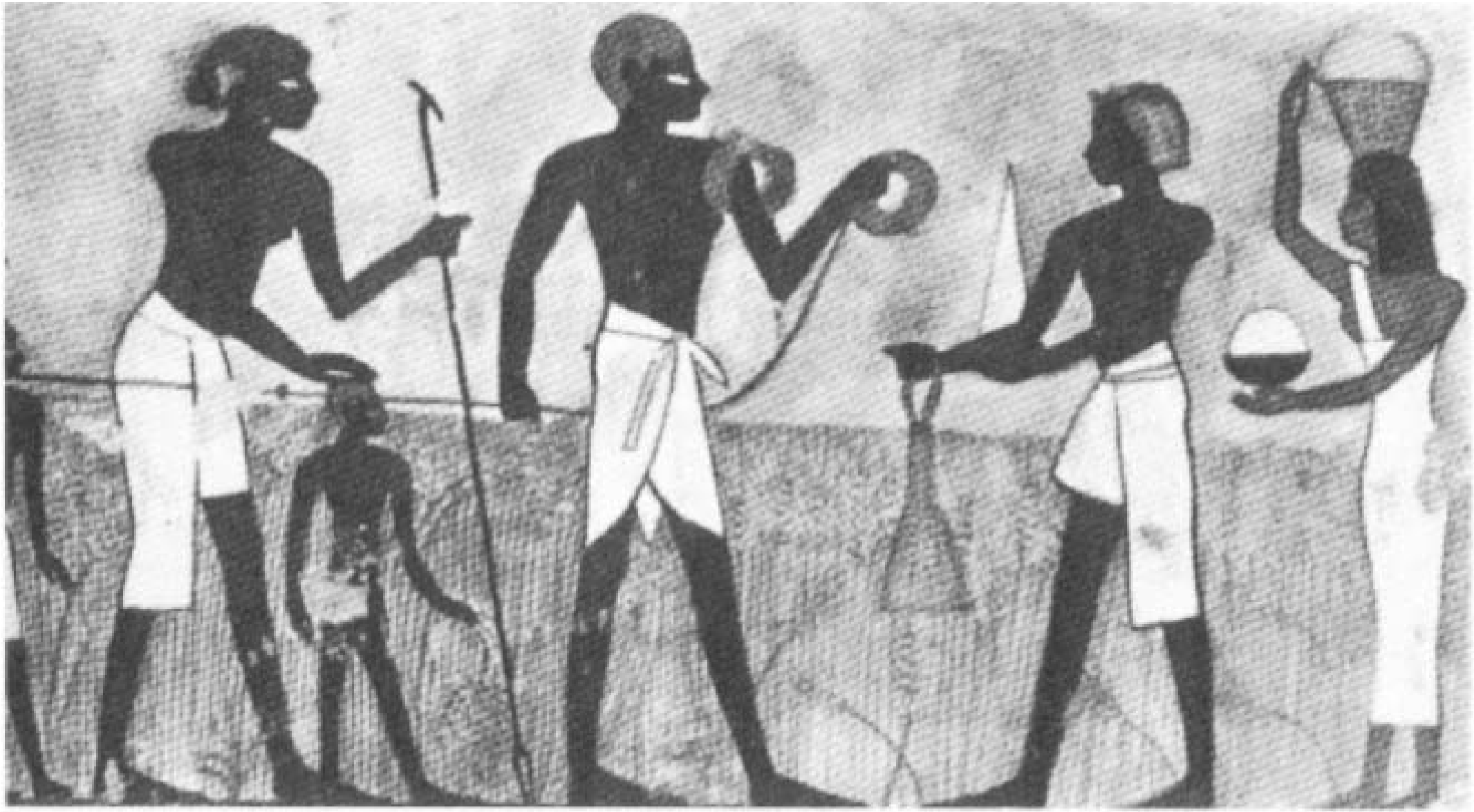

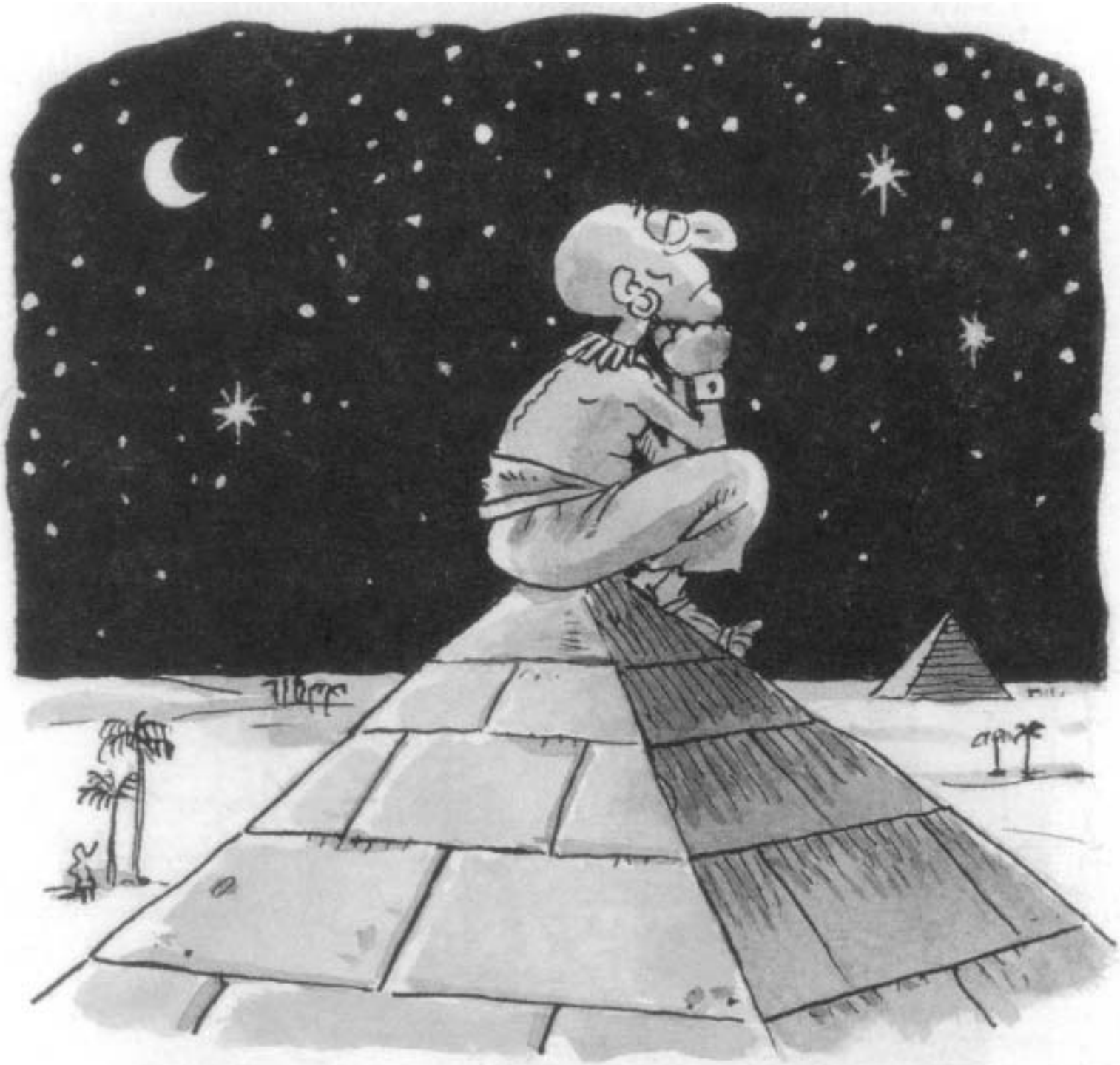

Osservo

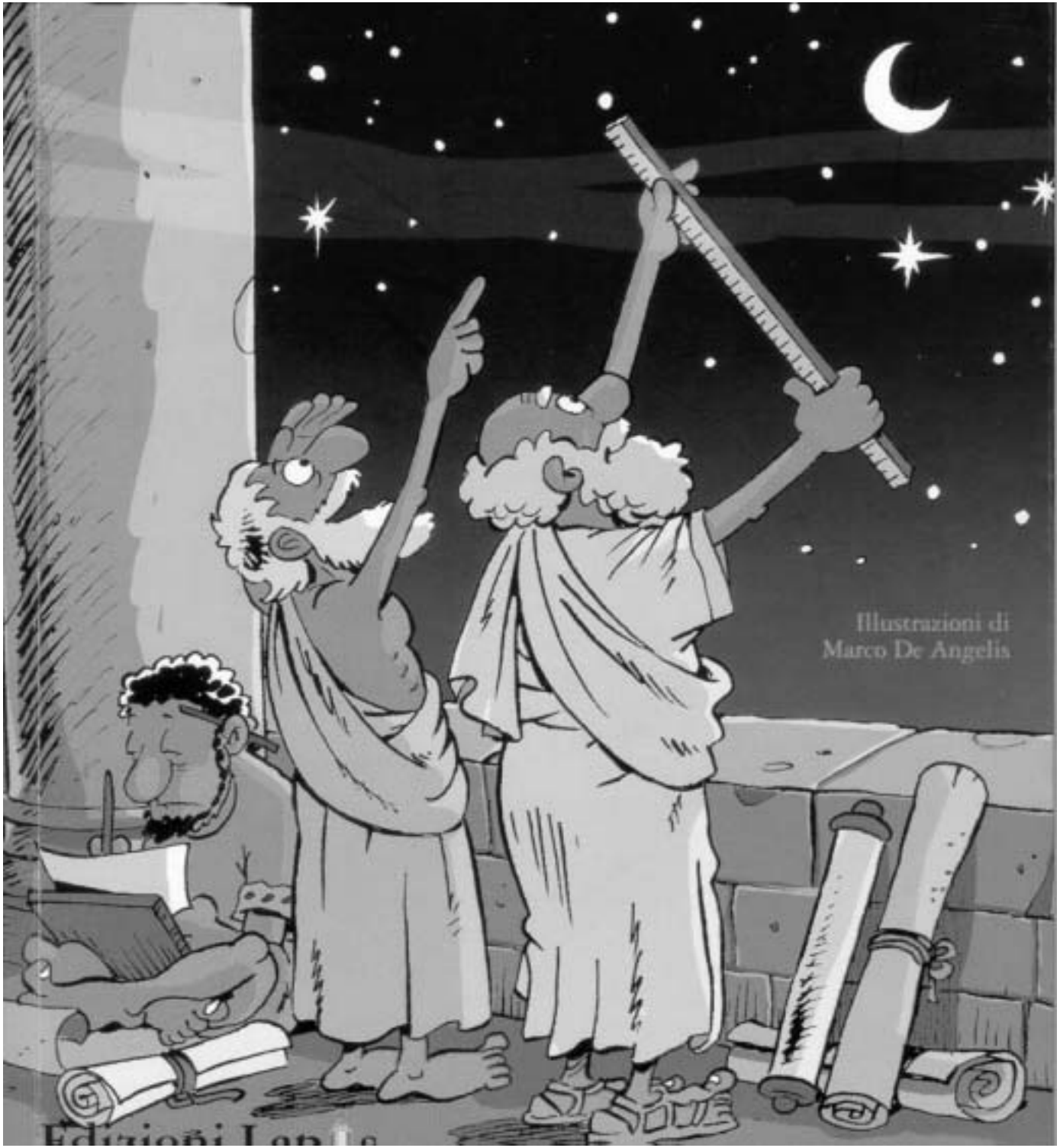

Misuro

Misure di lunghezza presso gli Egizi

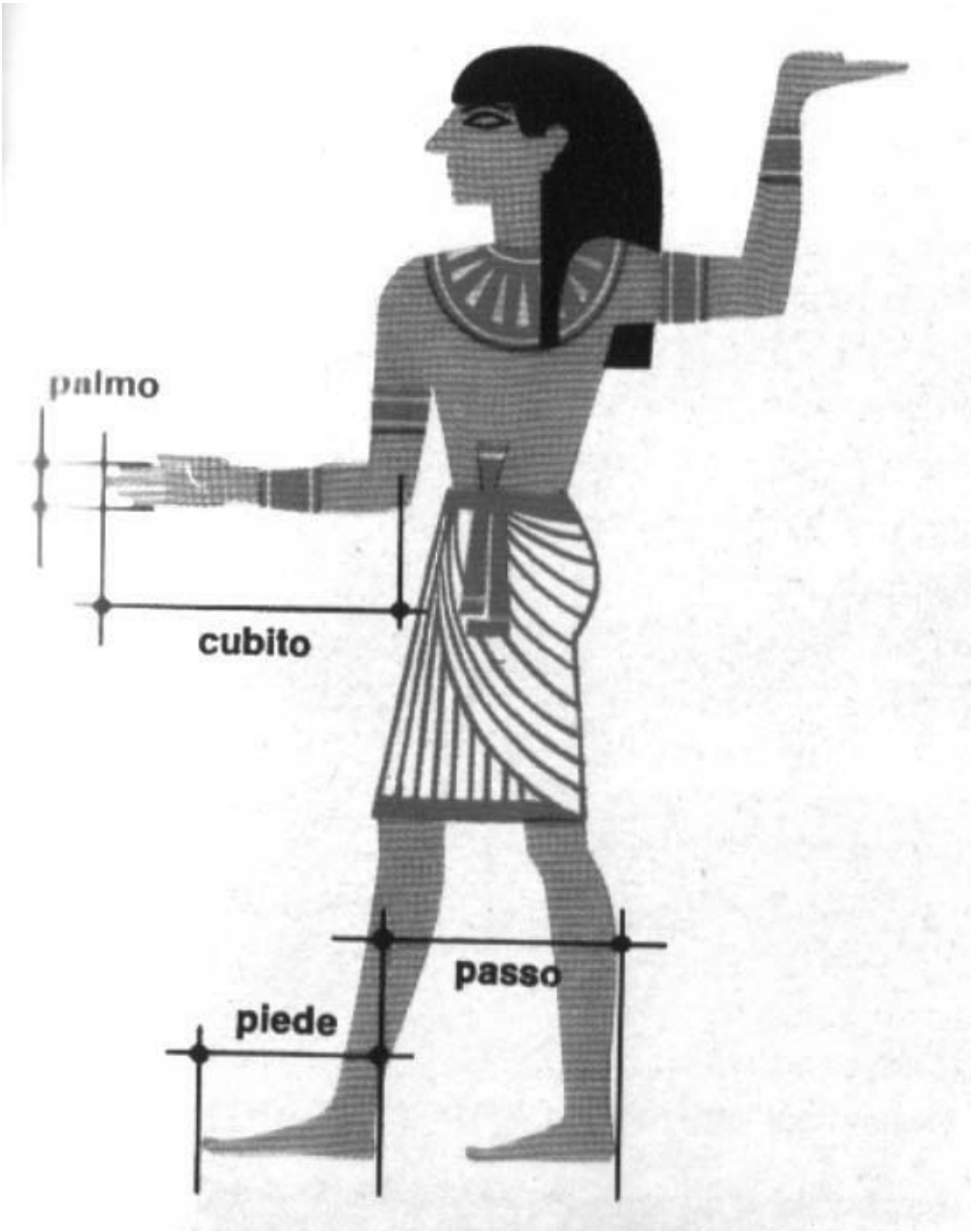

Misura di capacità

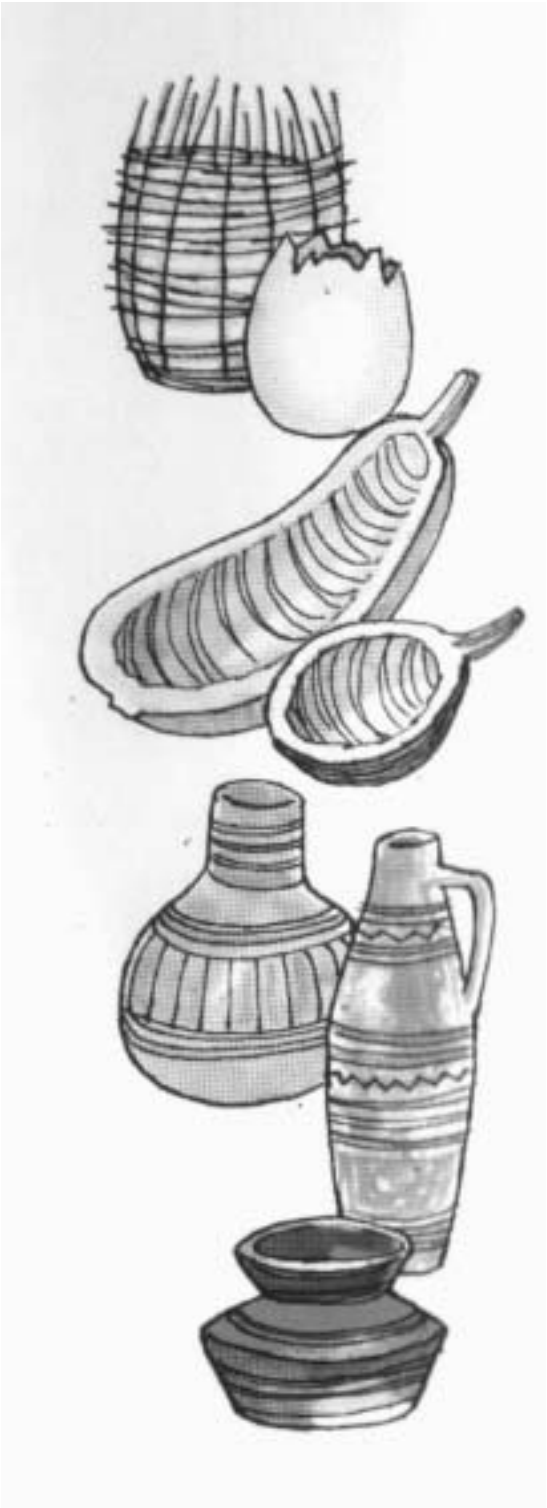

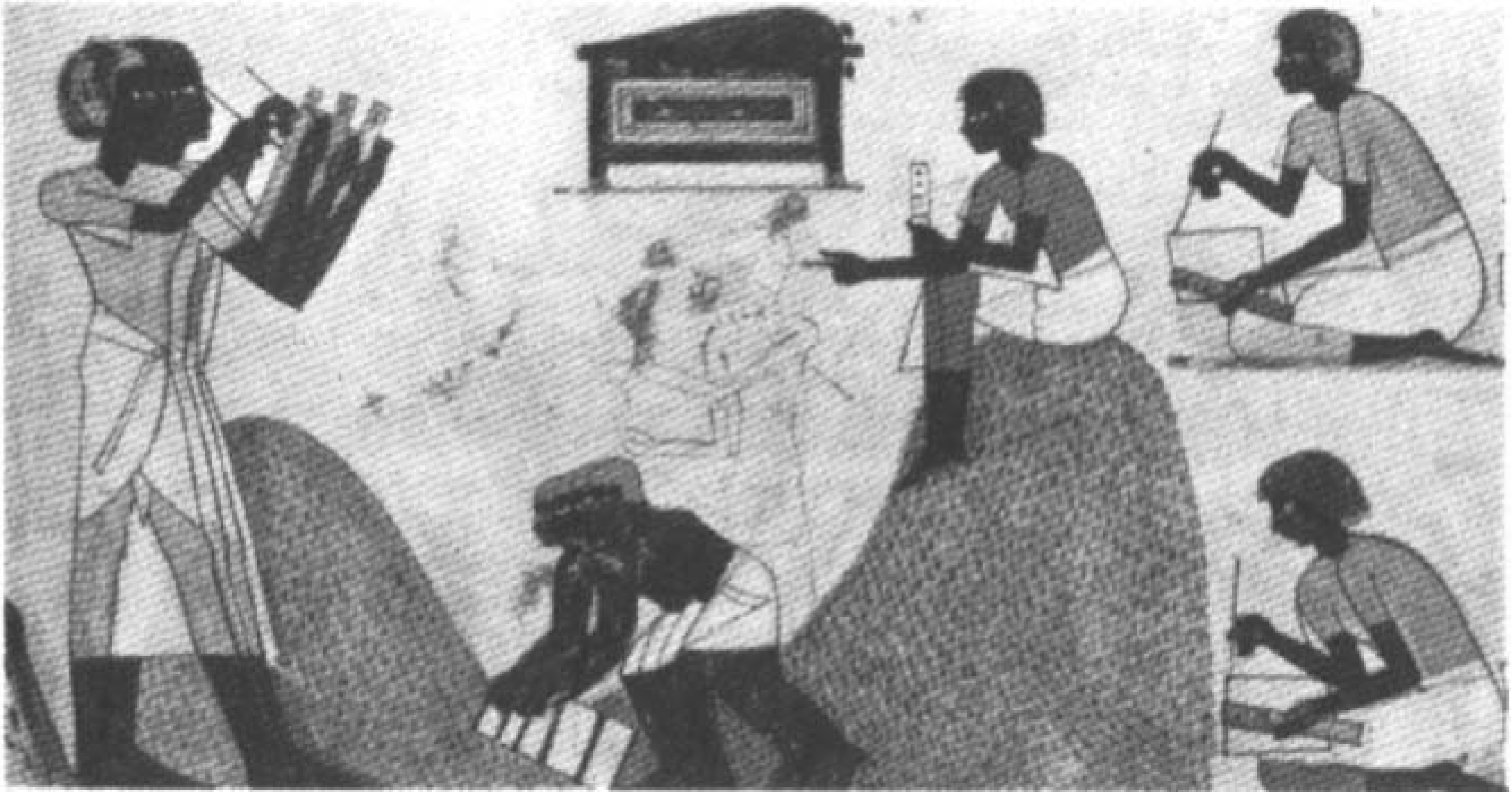

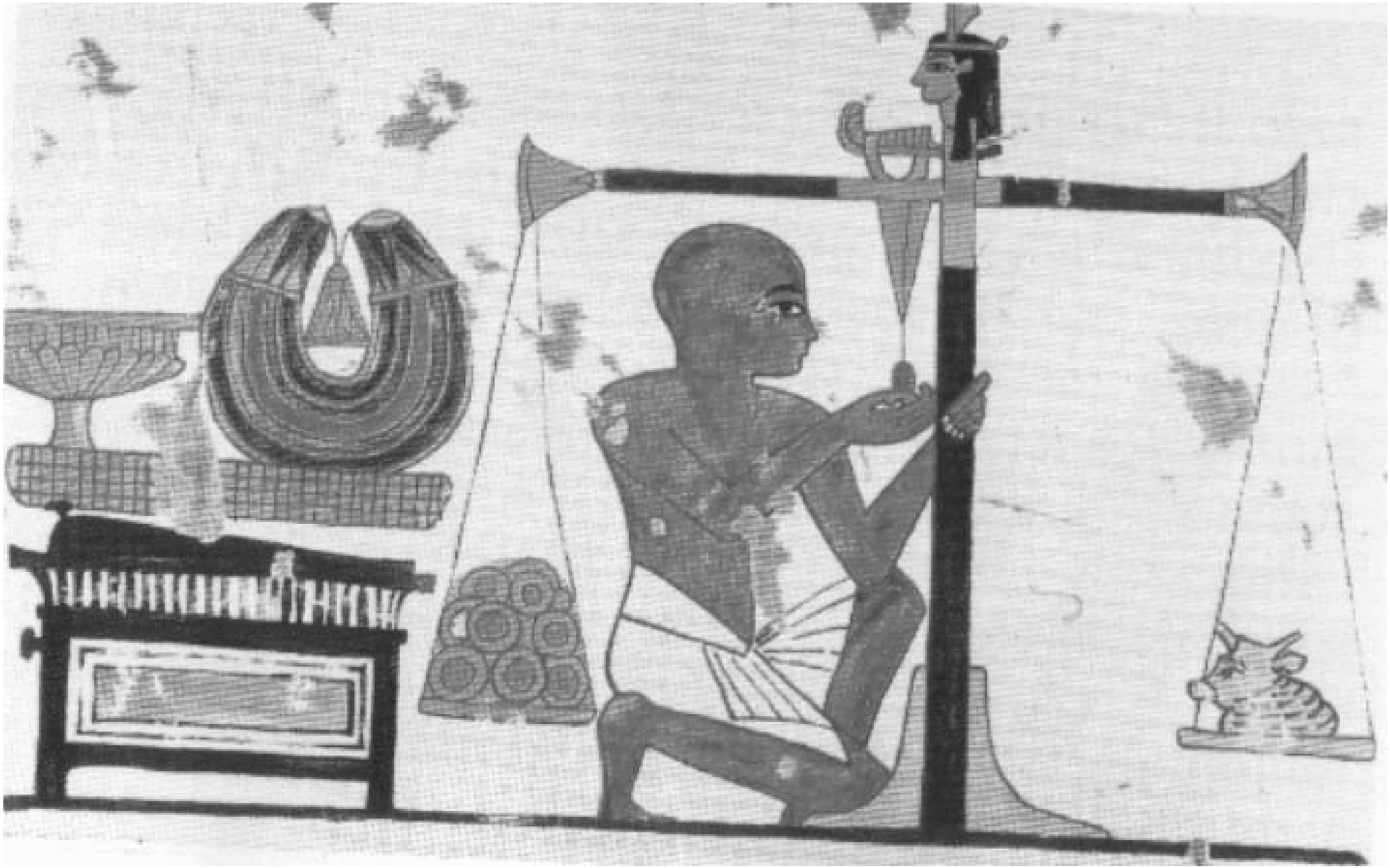

Bilancia

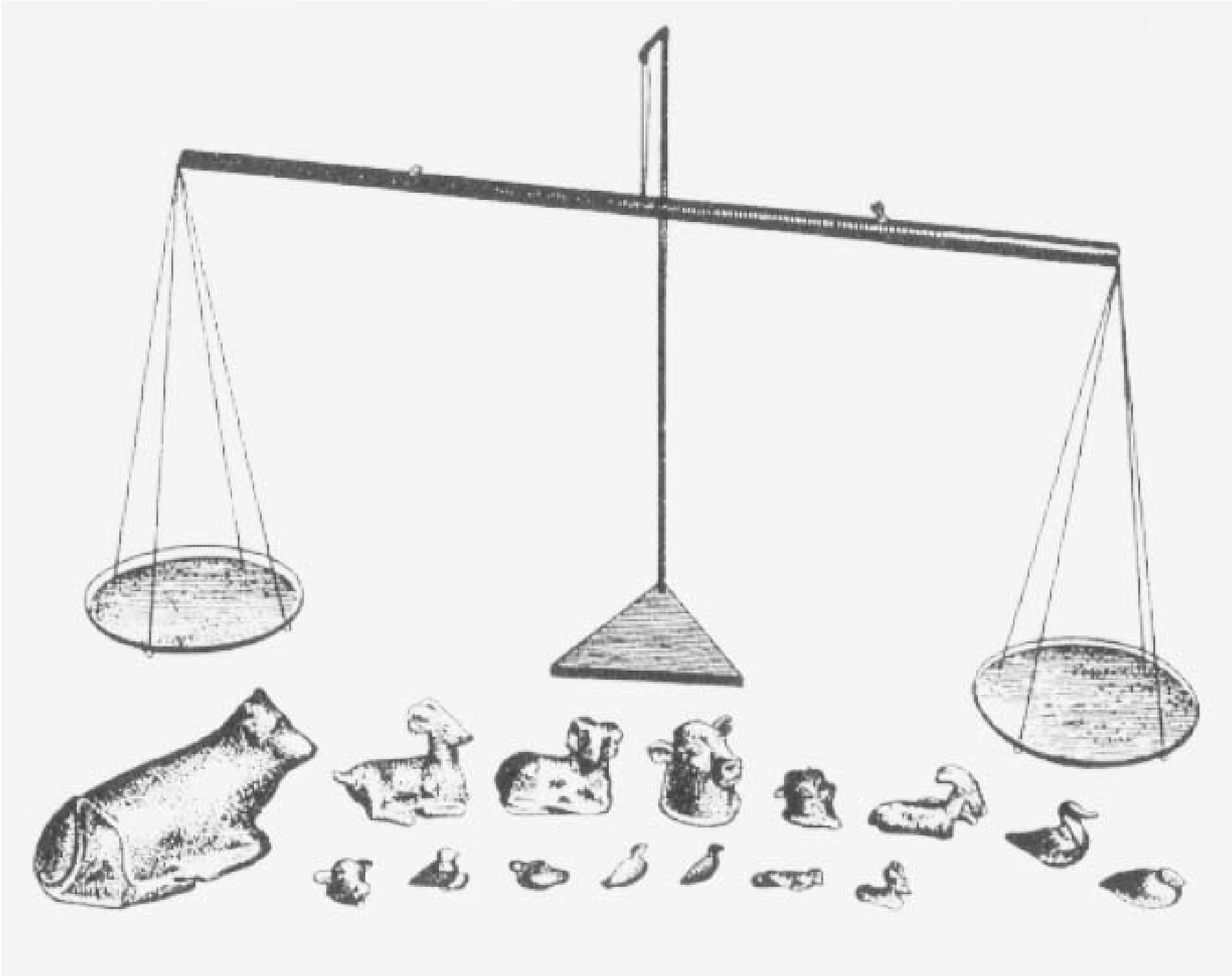

Babilonese

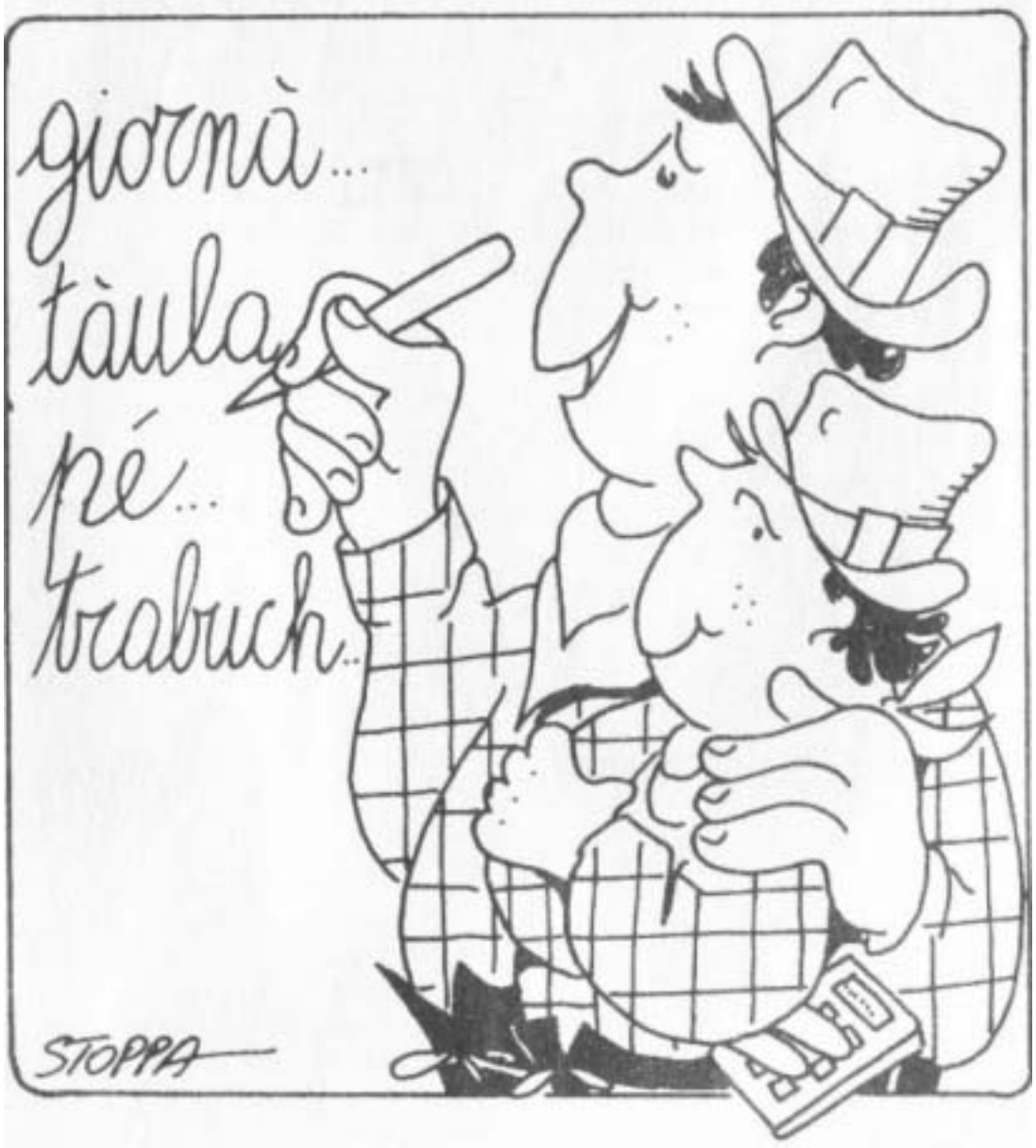

Quanto è necessario ad un uomo per vivere dignitosamente?

Di casa,
tanta da poterci abitare,
Di campo,
quanto ne puoi lavorare,
Di prato,
quanto ne puoi concimare con il letame,
Di bosco
quanto ne puoi avere.

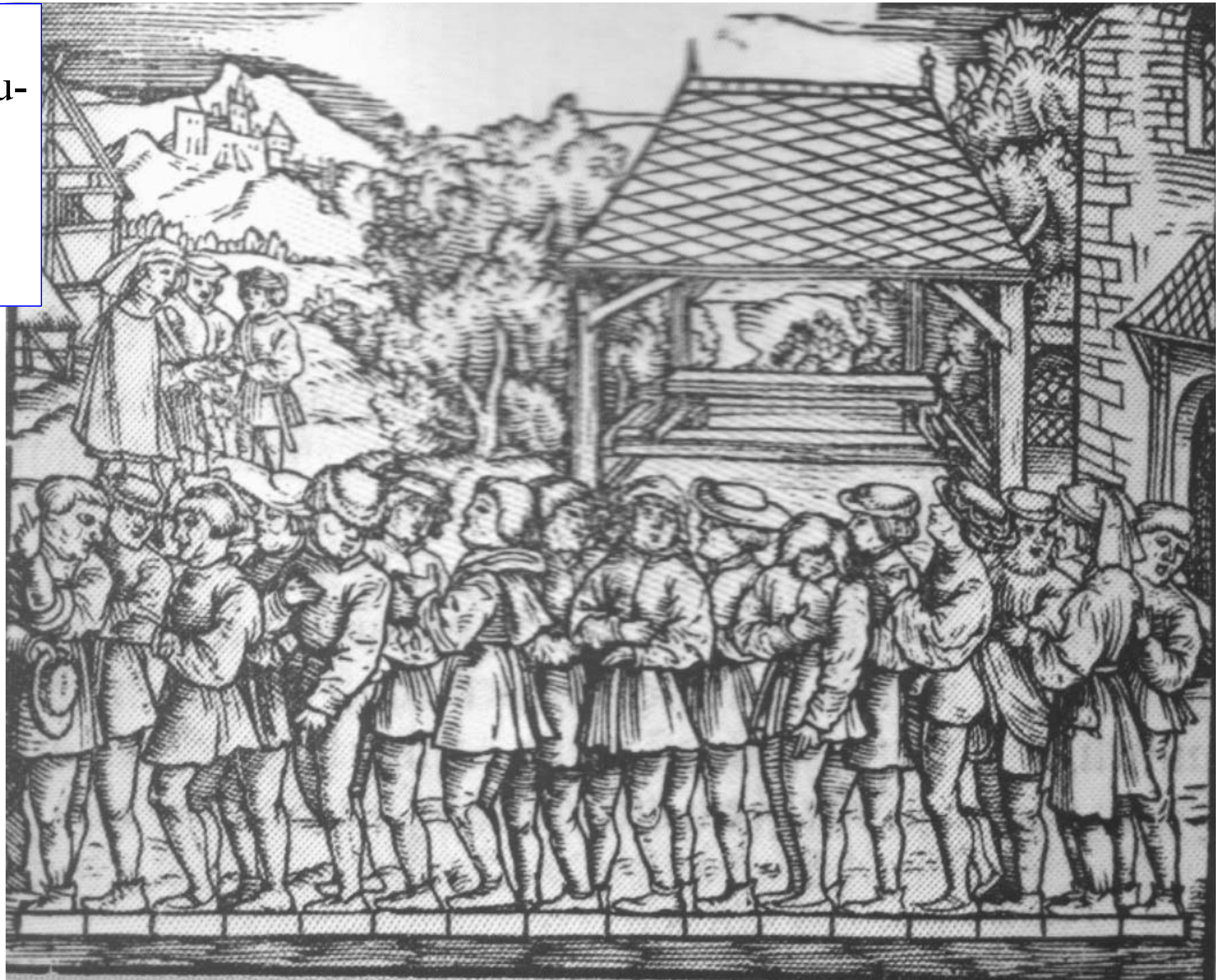

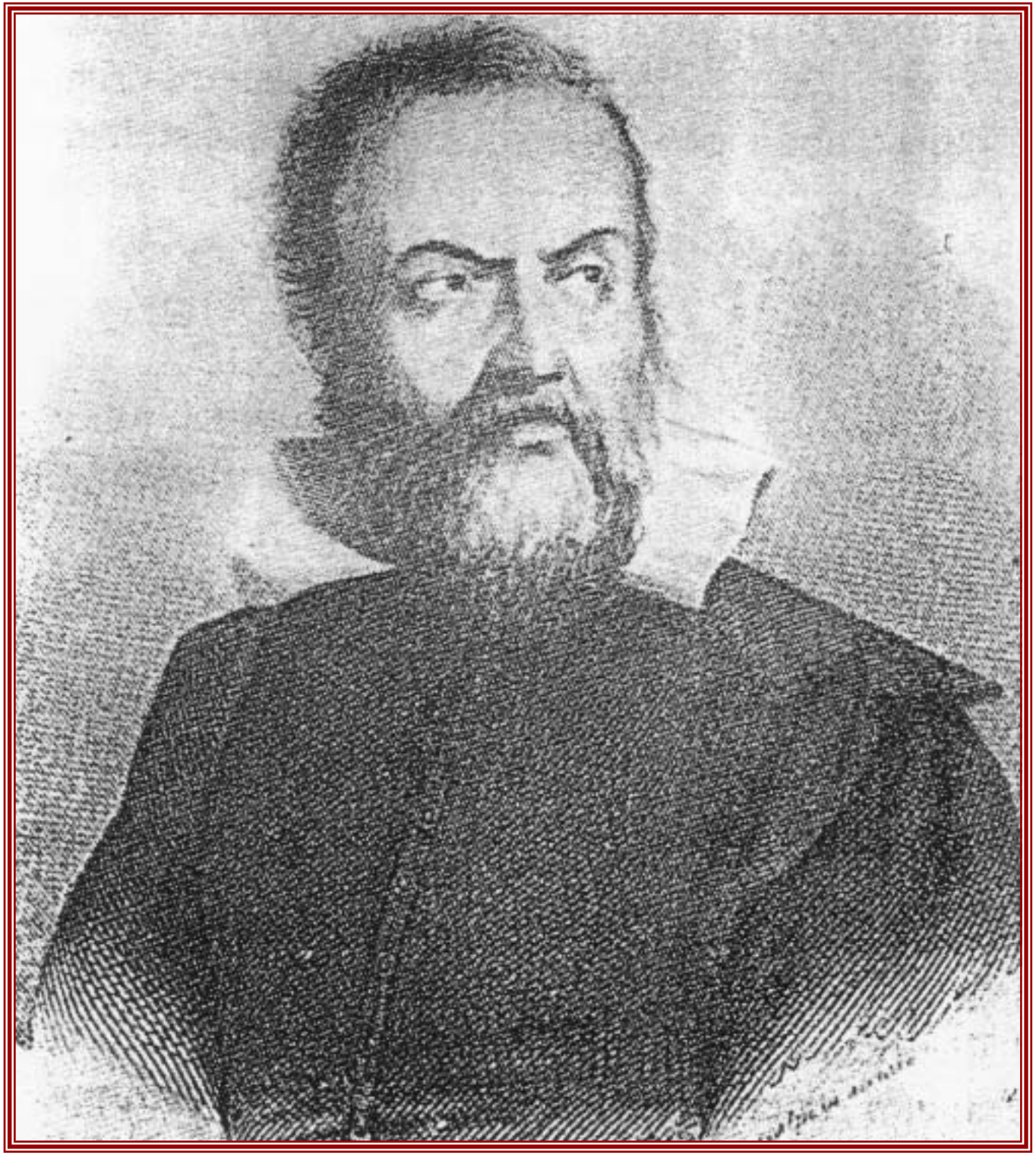

Quanto può misurare un piede?

Galileo Galilei (1600)

Il metodo scientifico

Il metro è la decimilionesima parte
di un quarto del meridiano terrestre

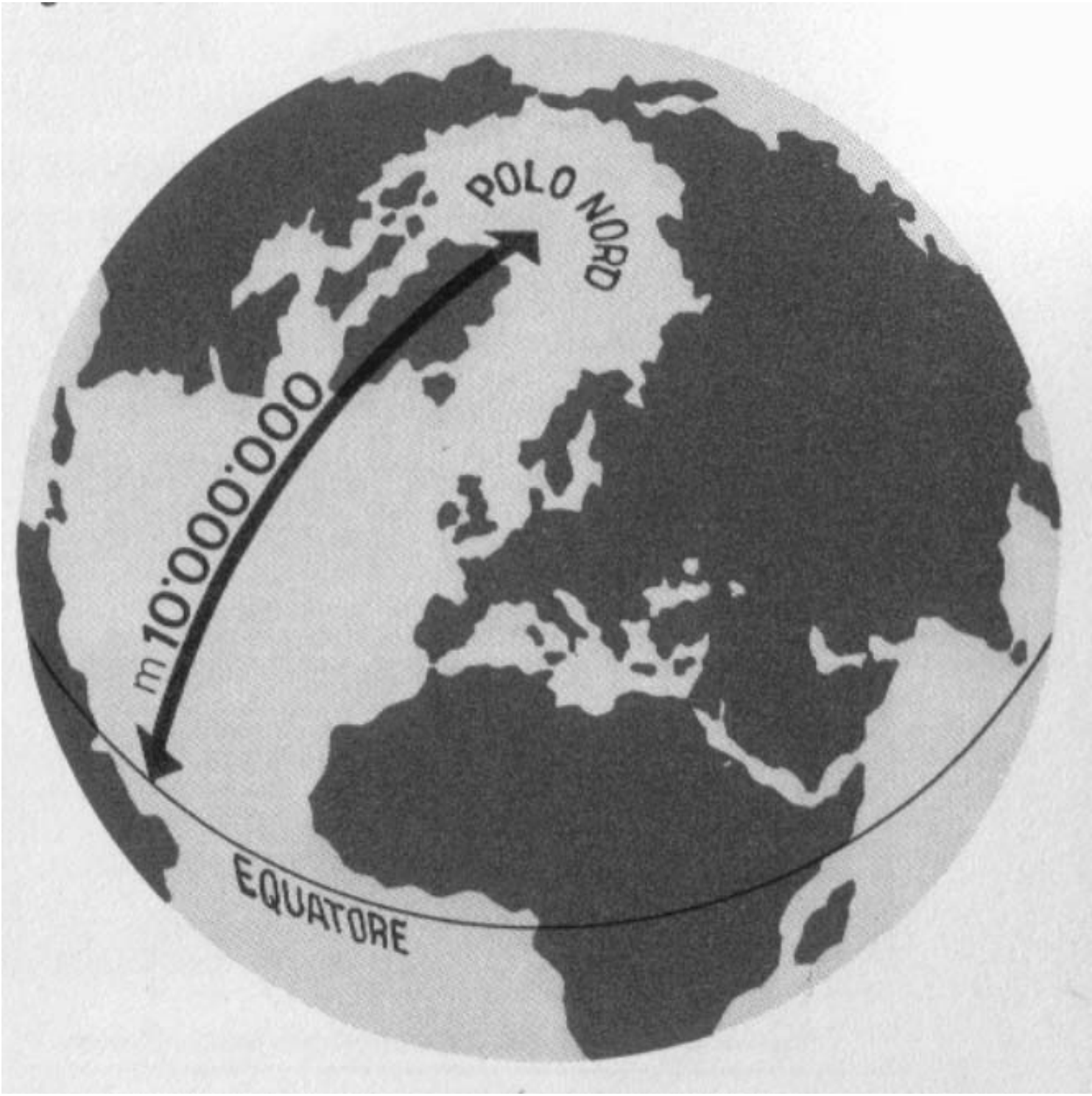

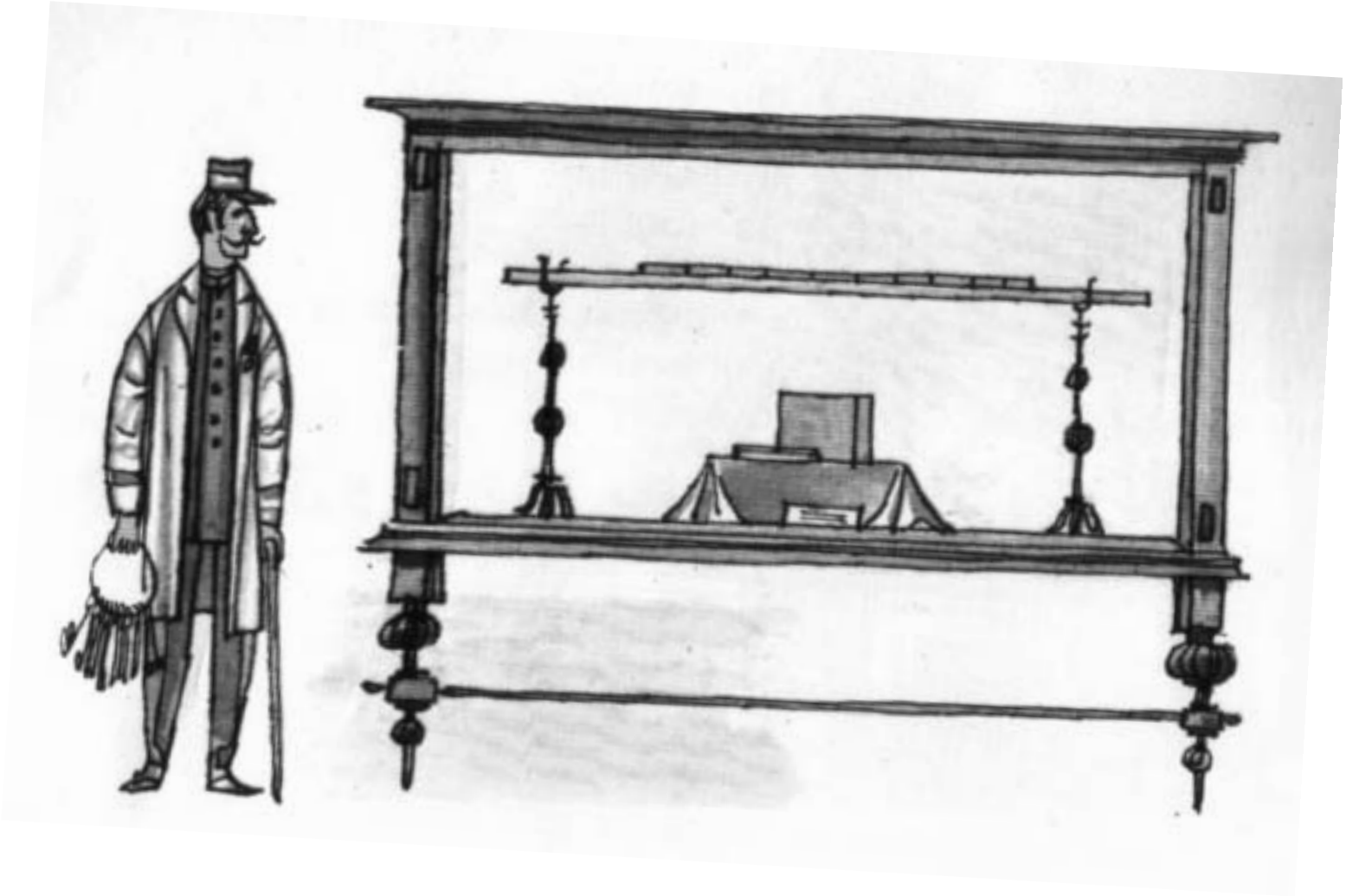

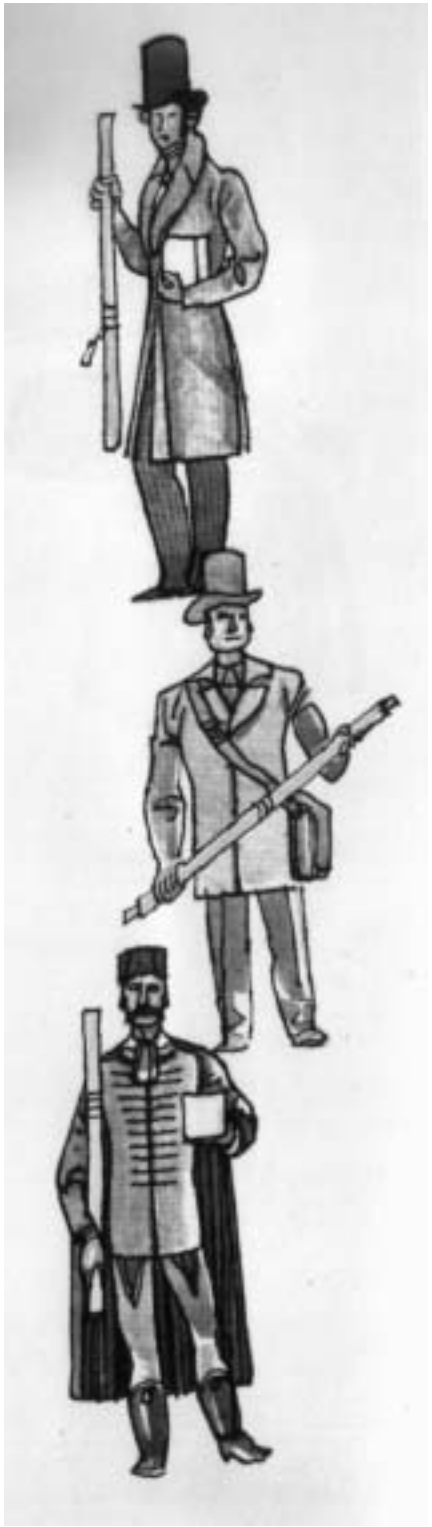

Campioni di unità di misura conservati al Museo di Parigi

Date importanti

- **3000** Egizi a.C.
- 46 a.C Romani stesse unità di misura in tutto l'impero
- 1215 Carlo Magno Magna Carta
- 1612 Carlo Emanuele I editto Piede Librando
- 1789 Rivoluzione Francese Sistema metrico Decimale
- 1850 Carlo Alberto Sistema metrico Decimale nel Regno di Savoia
- 1964 no al litro
- 2000 S.I. no a quintale = 100 kg e tonnellate chiamate Megagrammi

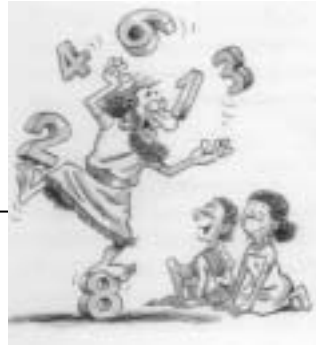

Piede di …….. Larghezza del pollice

(Segna sul segmento la larghezza del tuo pollice)

……

Segna sul segmento la lunghezza del tuo piede
Riporta sul segmento tante volte il tuo pollice

Un piede equivale a ……. pollici

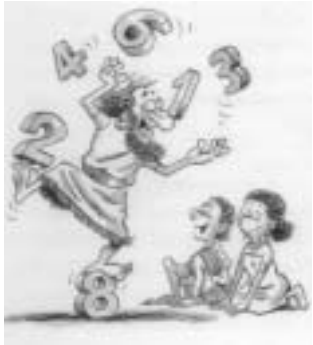

Piede di …….. Larghezza del pollice

(Segna sul segmento la larghezza del tuo pollice)

……

Segna sul segmento la lunghezza del tuo piede
Riporta sul segmento tante volte il tuo pollice

Un piede equivale a ……. pollici

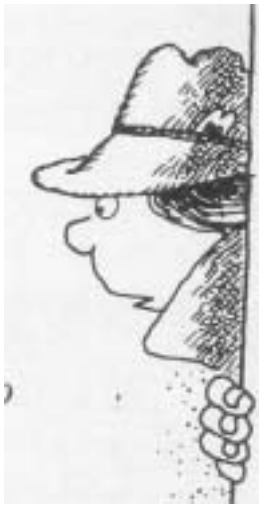

Siete bravi detectives?
Scoprite le equivalenze usate dai nostri antenati

un cubito = ……spanne

una spanna = …..palmi

un palmo = …..dita

un pollice = …..chicchi di orzo

un braccio = …..cubiti

= …..palmi

un piede = ……pollici

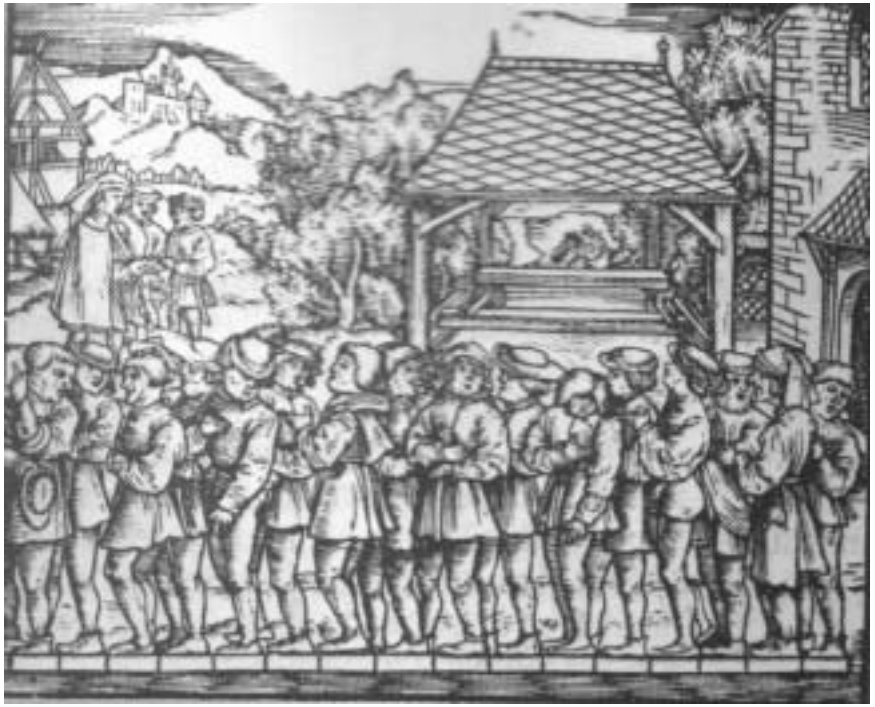

Quanto può essere lungo un piede?
Osserva l'illustrazione ed imita quello che descrive.

Un piede, secondo gli allievi della scuola Elementare

…….…….. può misurare ……cm.

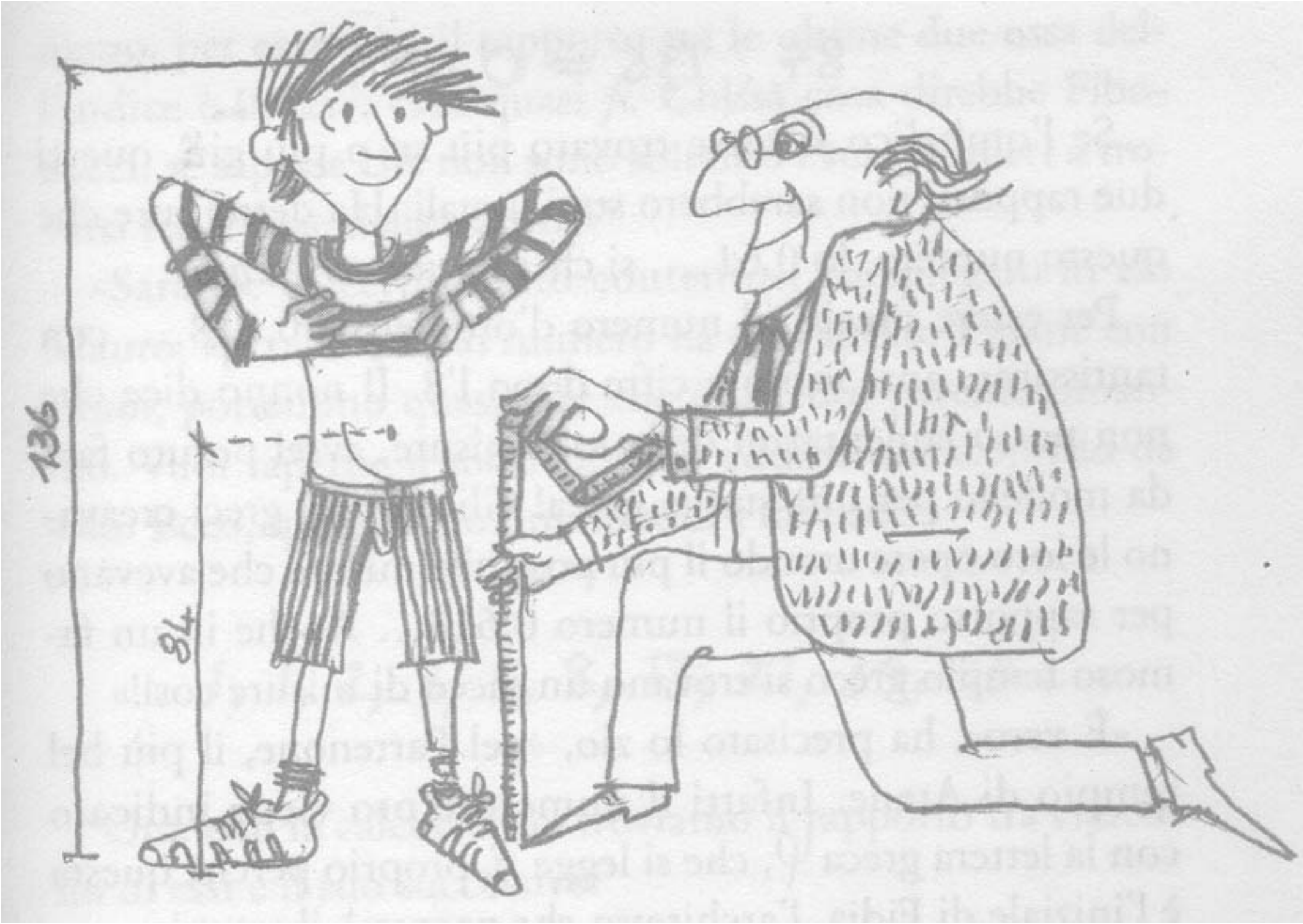

Quanto può essere lungo un braccio?

Su una cartina relativa al Castello c'è scritto :" *Corte del Castello, quale è più alta del recinto braccia 8".*

- Misura dal vero a che altezza si trova "la Corte del Castello"

- e potrai trovare il valore di **un braccio,** secondo gli architetti del Castello.

Un braccio a Cisterna misurava …… metri

Se **un braccio** equivale a **12 onze**, a che cosa corrisponde una **onza ?**.....

136
84